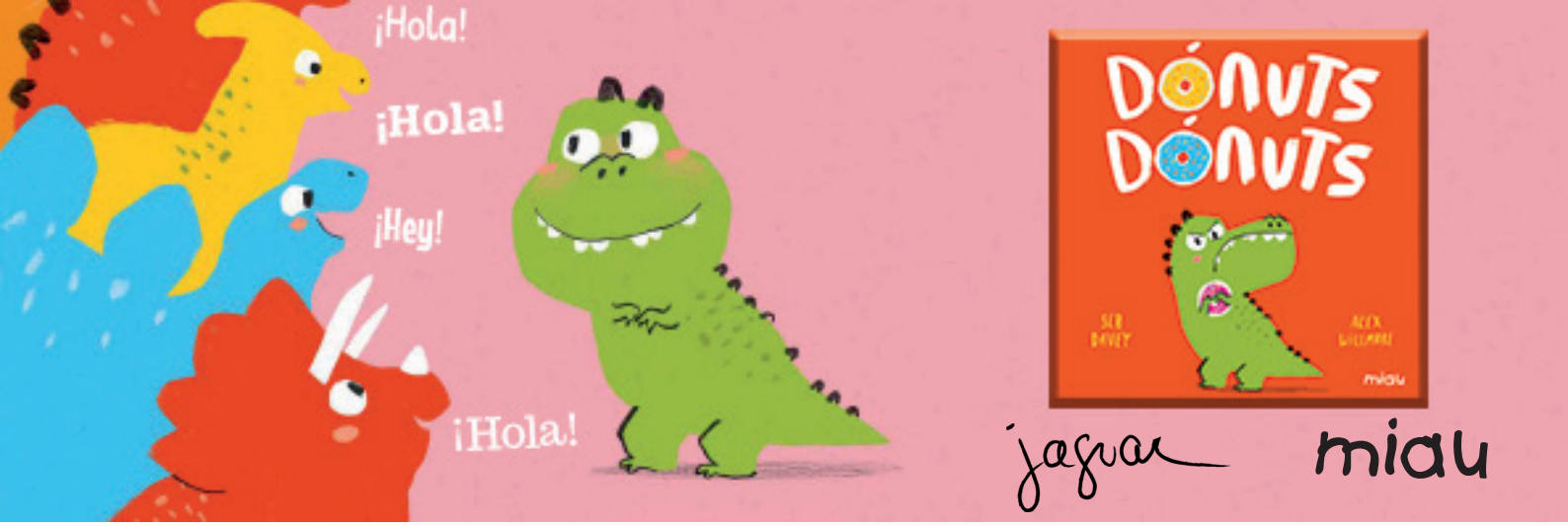

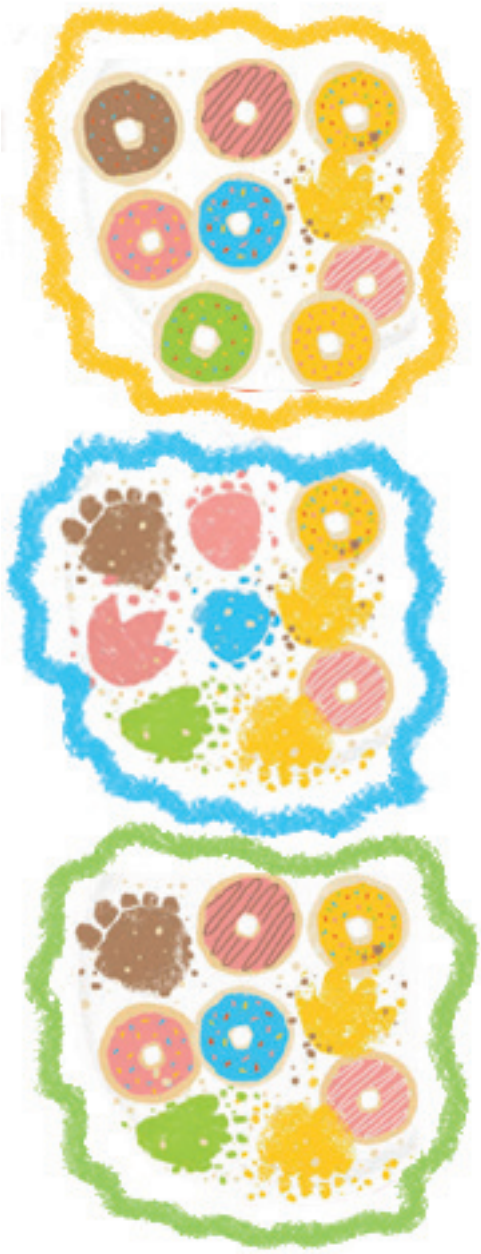

¿Cuántos dónuts le quedan a Miki?

Une con una línea

5 dónuts

8 dónuts

2 dónuts

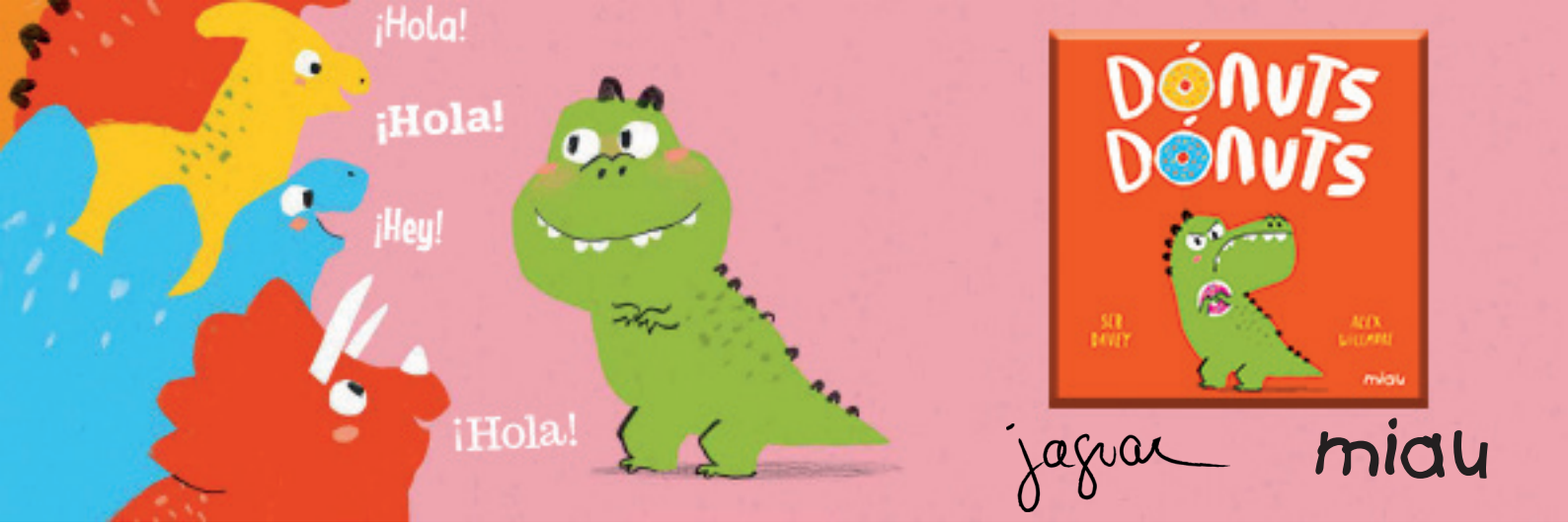

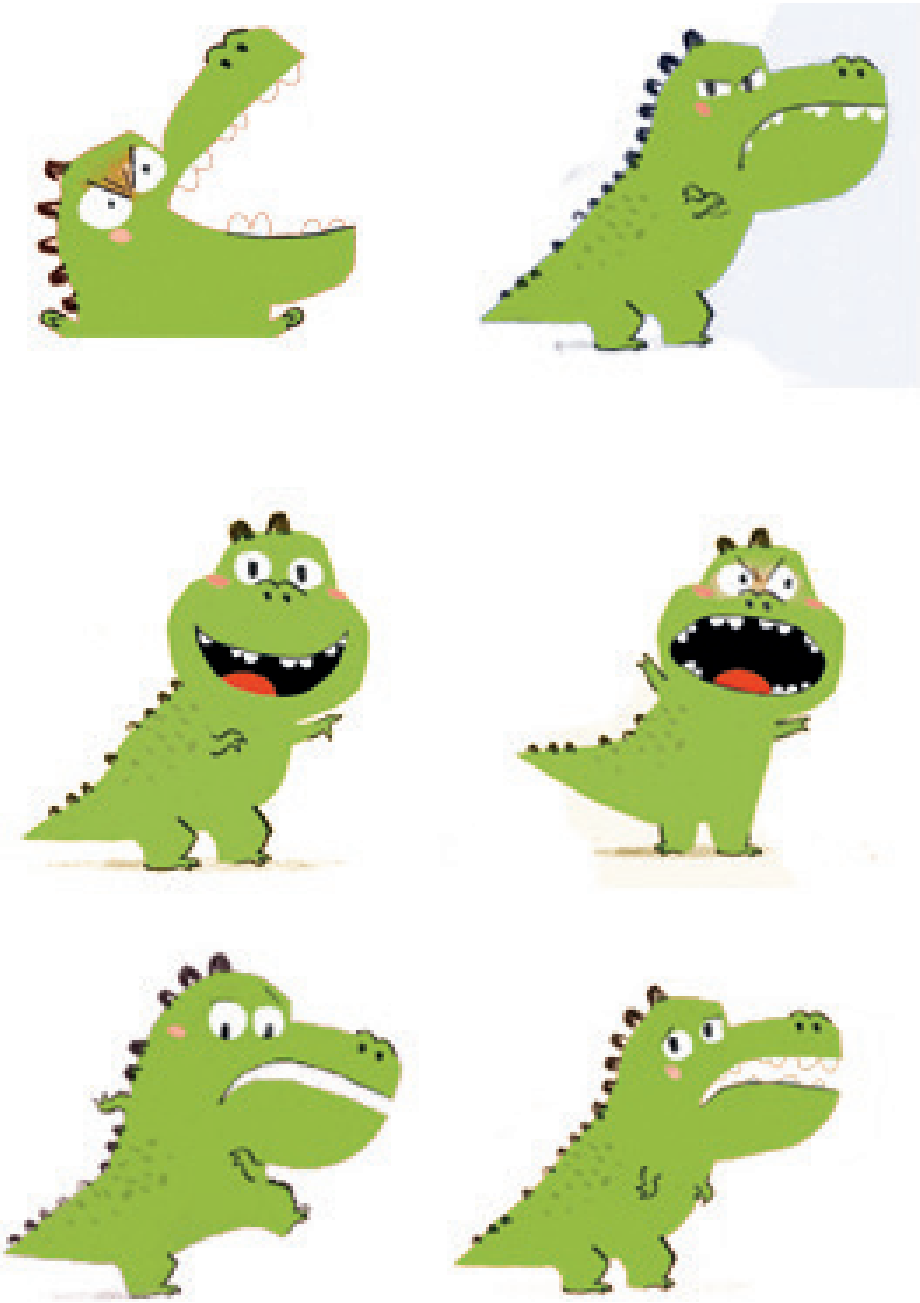

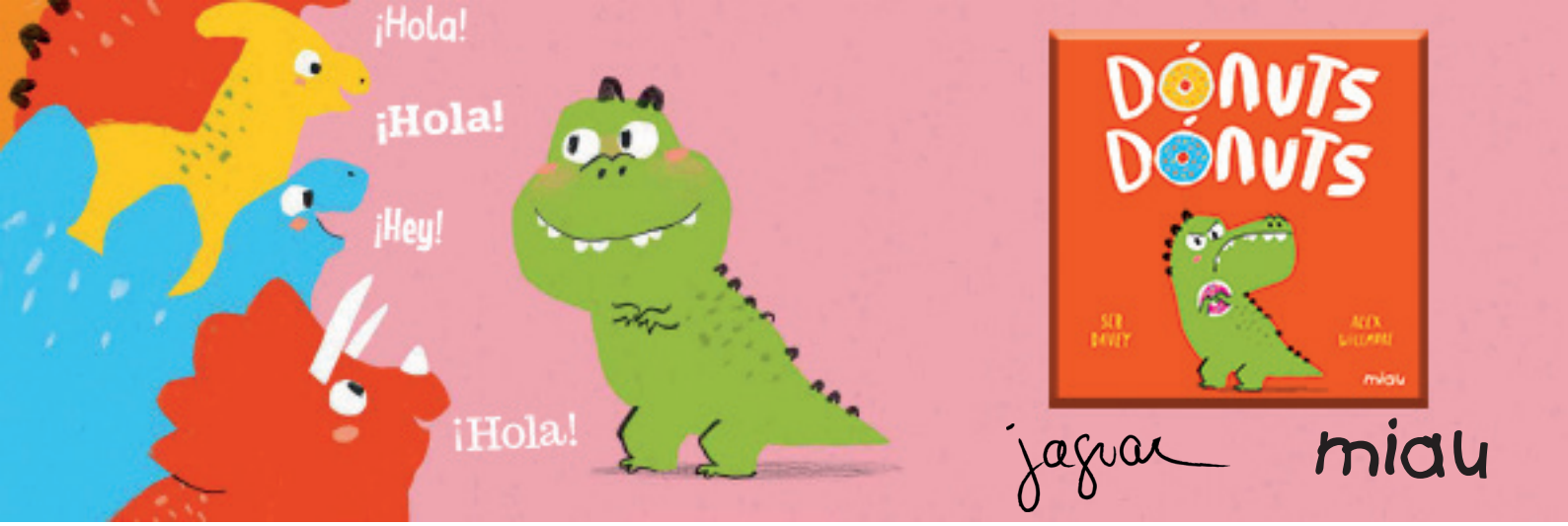

¿Cuál fue el último estado de ánimo de Miki?

Señala con un círculo ROJO

Colorea a Miki compartiendo sus dónuts

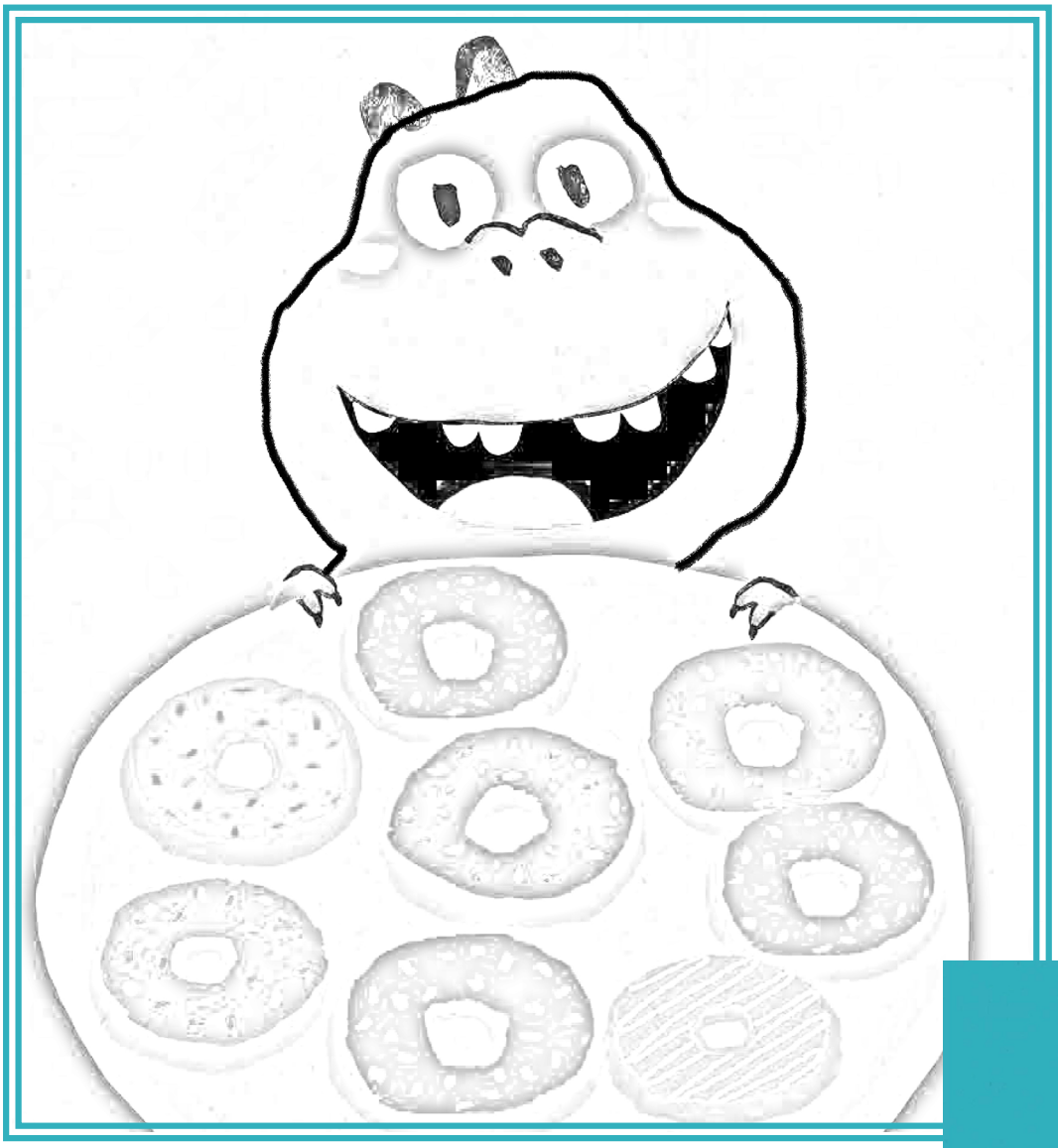

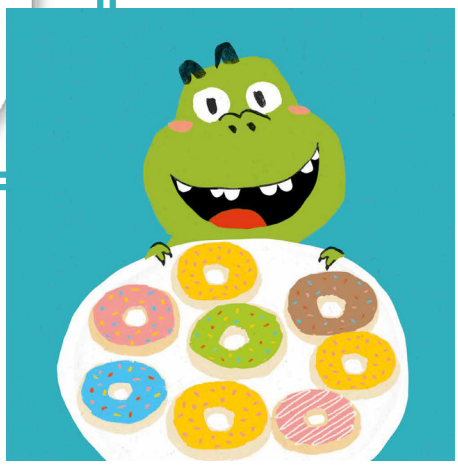

www.edicionesjaguar.com
@Ed Jaguar
edicionesjaguar
EdicionesJaguar
Ediciones Jaguar